Counting by 8's (I)

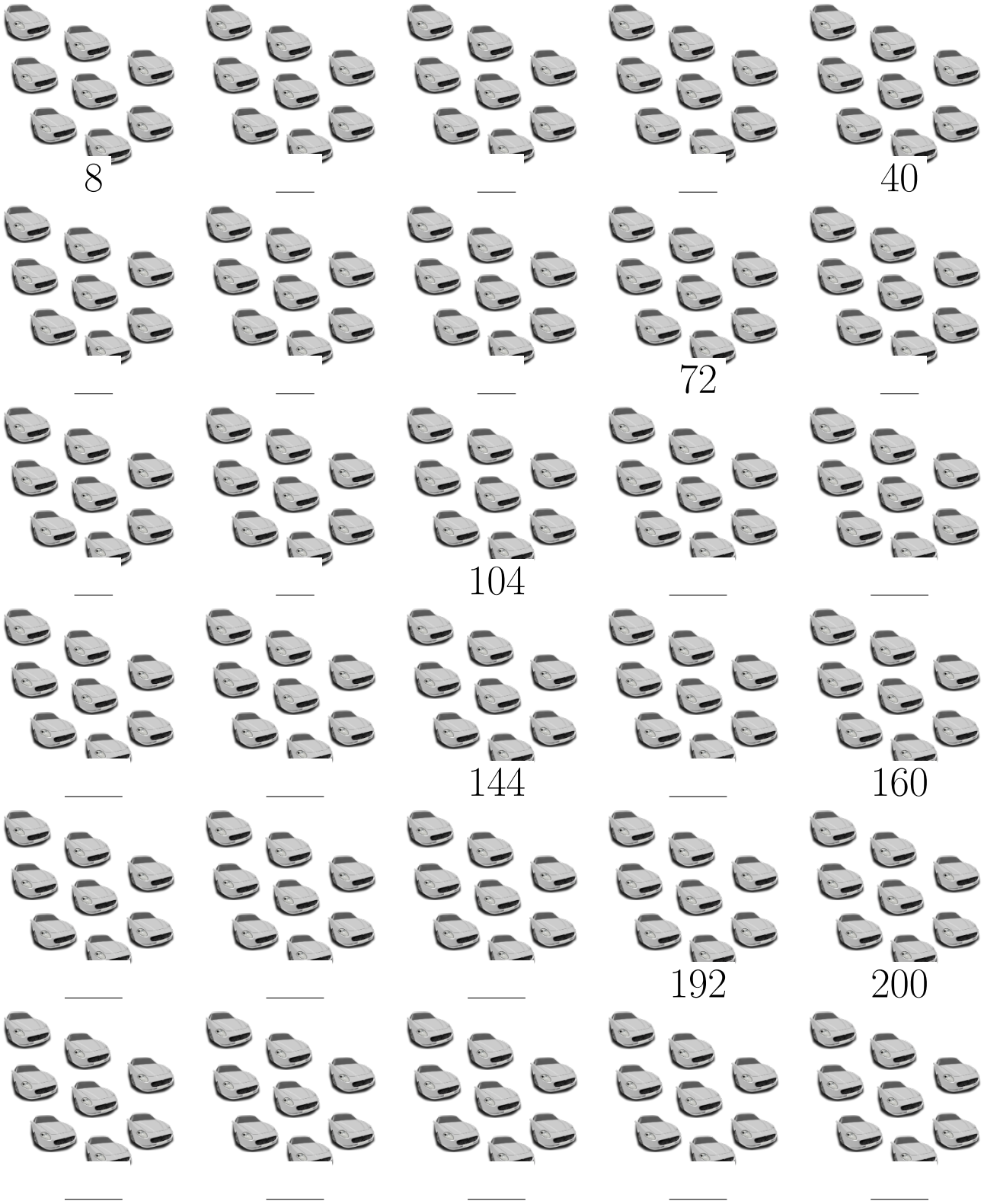

Fill in the blanks.

Images from Openclipart.org